نام درس: مدارهای الکتریکی۱ ـ مدار الکتریکی
رشته تحصیلی/ کُد درس: نرم‌افزار ۱۱۱۵۰۶۵ ـ نرم‌افزار مدیریت اجرایی ۱۱۱۵۱۸۴
کُد سری سؤال: یک (۱)

تعداد سؤالات: تستی: ۲۵ تشریحی: ۵
زمان آزمون (دقیقه): تستی: ۶۰ تشریحی: ۶۰

پیام نور
خبرگزاری دانشجویان
PNUNA.COM
PNU News Agency

استفاده از: مجاز است.

امام خمینی(ره): این محرم و صفر است که اسلام را زنده نگه داشته است.

۱. کدام گزینه صحیح است؟

الف. رابطه بین جریان و ولتاژ مقاومت یک رابطه نمایی است.

ب. رابطه بین بار ذخیره شده در خازن و ولتاژش همیشه خطی است.

ج. ولتاژ منبع ولتاژ وابسته همیشه ثابت است.

د. جریان یک منبع جریان مستقل رابطه‌ای با ولتاژ دو سرش ندارد.

۲.

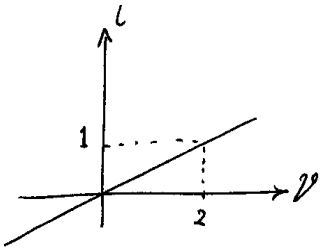

نمودار زیر متعلق به کدام گزینه است؟

الف. مقاومت خطی $R = 0.5$

ب. مقاومت خطی $R = 2$

ج. مقاومت غیر خطی $R = 0.5$

د. مقاومت غیر خطی $R = 2$

۳. کدام گزینه صحیح است؟

الف. $\delta'(t) = \frac{d^2}{dt^2} r(t)$

ب. $r(t) = \frac{u(t)}{t}$

ج. $\delta(t) = \frac{du(t)}{dt}$

د. $r(t) = \frac{d\delta(t)}{dt}$

۴.

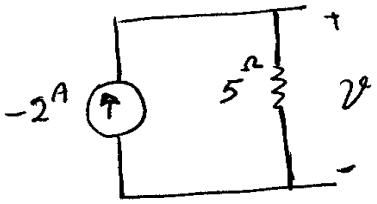

در شکل زیرولتاژ v چقدر است؟

الف. 10

ب. 2.5

ج. 2

د. -10

۵. کدام گزینه صحیح است؟

الف. بار هر الکترون معادل با 1.602×10^{-19}C است.

ب. $p(t) = \int \omega(t)dt$

ج. $Q(t) = \int i'(t)dt$

د. $\omega(t) = \frac{dv(t)}{dq(t)}$

خبرگزاری دانشجویان پیام نور :: PNUNA.COM

WWW.PNUNA.COM

نام درس: مدارهای الکتریکی۱ ـ مدار الکتریکی
رشته تحصیلی/ کُد درس: نرم‌افزار ۱۱۱۵۰۶۵ ـ نرم‌افزار مدیریت اجرایی ۱۱۱۵۱۸۴
کُد سری سؤال: یک (۱)

تعداد سؤالات: تستی: ۲۵ تشریحی: ۵
زمان آزمون (دقیقه): تستی: ۶۰ تشریحی: ۶۰

استفاده از: مجاز است.

پیام نور
خبرگزاری دانشجویان
PNUNA.COM
PNU News Agency

۶.

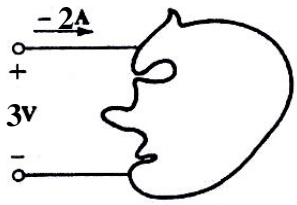

کدام گزینه در مورد شکل زیر صحیح است؟

الف. عنصر تولید کننده توان است و $|p|=1^{W}$

ب. عنصر مصرف کننده توان است و $|p|=6^{W}$

ج. عنصر تولید کننده است و $|p|=6^{W}$

د. عنصر مصرف کننده توان است و $|p|=1^{W}$

۷. اگر ابعاد فیزیکی عنصر، در تحلیل آن با اهمیت باشد، آن عنصر:

الف. گسترده است.
ب. ذخیره کننده انرژی است.
ج. فشرده است.
د. پسیو است.

۸.

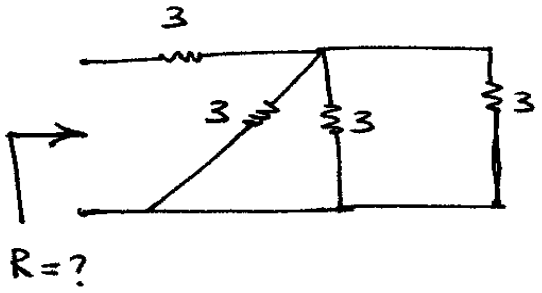

مقاومت معادل مدار زیر چقدر است؟

الف. 3
ب. 4
ج. 4/5
د. $\frac{3}{4}$

۹.

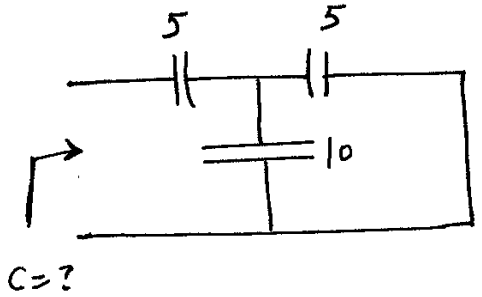

خازن معادل مواد زیر کدام است؟

الف. 5
ب. $\frac{15}{4}$
ج. 20
د. 2

۱۰.

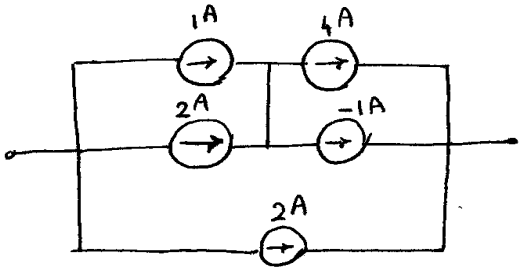

منبع جریان معادل در مدار زیر چقدر است؟

الف. 8
ب. 4
ج. 10
د. 5

PNUNA.COM :: خبرگزاری دانشجویان پیام نور

WWW.PNUNA.COM

نام درس: مدارهای الکتریکی۱ ـ مدار الکتریکی
رشته تحصیلی/ کُد درس: نرم‌افزار ۱۱۱۵۰۶۵ ـ نرم‌افزار مدیریت اجرایی ۱۱۱۵۱۸۴
کُد سری سؤال: یک (۱)

تعداد سؤالات: تستی: ۲۵ تشریحی: ۵
زمان آزمون (دقیقه): تستی: ۶۰ تشریحی: ۶۰

استفاده از: مجاز است.

پیام‌نور
خبرگزاری دانشجویان
PNUNA.COM
PNU News Agency

۱۱.

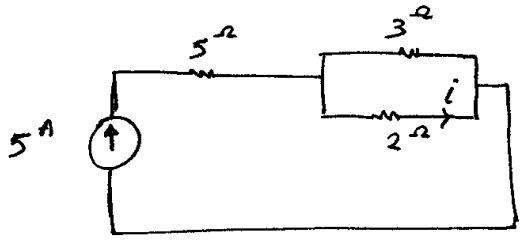

جریان i در مدار کدام است؟

الف. 5
ب. 2
ج. 3
د. 1

۱۲.

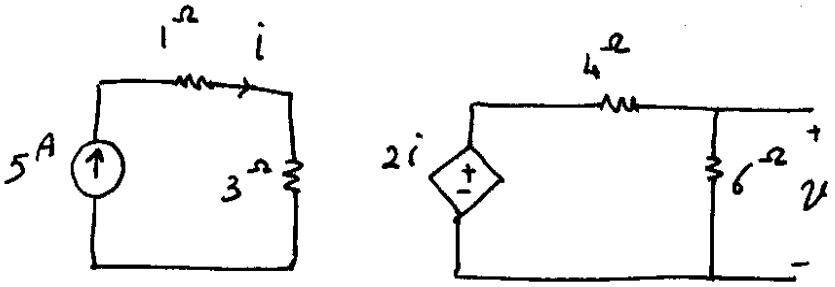

ولتاژ v در مدار زیر کدام است؟

الف. 6
ب. 1.5
ج. 5
د. 10

۱۳.

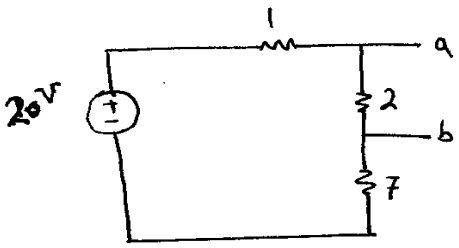

ولتاژ معادل تونن بین پایانه‌های a و b چقدر است؟

الف. 1.6
ب. 2
ج. 4
د. 18

۱۴.

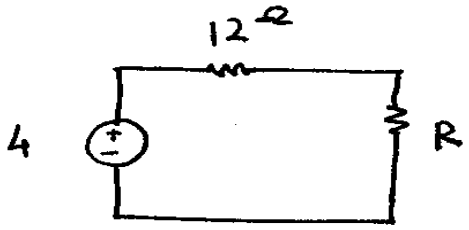

حداکثر توان قابل انتقال به مقاومت بار R چقدر است؟

الف. قابل محاسبه نیست.
ب. 2
ج. 3.5
د. $\frac{1}{3}$

۱۵.

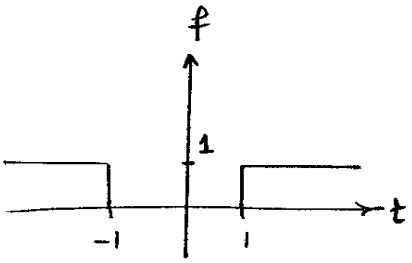

بیان ریاضی شکل موج زیر کدام است؟

الف. $F(t)=u(t+1)+u(-t+1)$
ب. $F(t)=u(t-1)+u(-t-1)$
ج. $F(t)=u(t+1)-u(-t+1)$
د. $F(t)=2u(t+1)-u(t-1)$

خبرگزاری دانشجویان پیام نور :: PNUNA.COM

WWW.PNUNA.COM

پیام‌نور دانشجویان خبرگزاری
PNUNA.COM
PNU News Agency

۱۶. دو خازن که ظرفیت مساوی دارند دارای ولتاژهای 3^V و 5^V هستند. اگر آنها را با هم موازی کنیم، ولتاژ حاصل می‌تواند کدام گزینه باشد:

الف. 4 ب. 8 ج. 2 د. 5

۱۷. کدام گزینه صحیح نمی‌باشد؟

الف. ترانسفورماتور ایده‌آل تولید کننده انرژی است.

ب. در ترانسفورماتور $\left|\frac{i_1}{i_2}\right| = \frac{n_2}{n_1}$

ج. در ترانسفورماتور $mmf = \Re\varphi(t)$

د. در ترانسفورماتور ایده‌آل فرض می‌شود که ضریب نفوذپذیری هسته بی‌نهایت است.

۱۸.

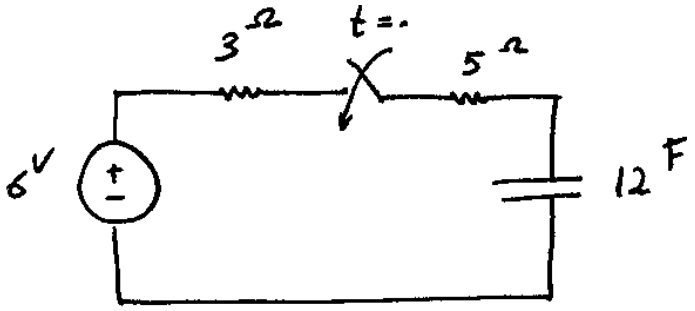

در مدار زیر بعد از بسته شدن کلید ثابت زمانی مدار چقدر است؟

الف. 1/5
ب. 36
ج. 60
د. 96

۱۹.

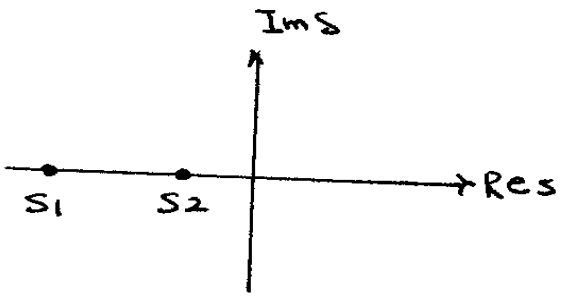

ریشه‌های معادله مشخصه یک مدار RLC موازی بصورت زیر است. کدام گزینه درباره مدار صحیح است؟

الف. میرایی بحرانی
ب. میرایی ضعیف
ج. میرایی شدید
د. هیچکدام

۲۰. در مدار RLC موازی اگر $R=\infty$, $L=5^H$, $C=2^F$ باشد، کدام گزینه صحیح است؟

الف. نوسانی(بی‌اتلاف) ب. میرایی ضعیف ج.میرایی شدید د. بحرانی

PNUNA.COM :: خبرگزاری دانشجویان پیام نور

WWW.PNUNA.COM

پیام‌نور دانشجویان خبرگزاری
PNUNA.COM
PNU News Agency

۲۱.

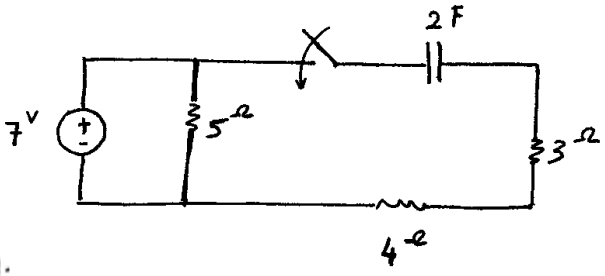

در مدار زیر پس از گذشت مدت زمان طولانی از بسته شدن کلید، ولتاژ خازن چقدر است؟

الف. 3
ب. 7
ج. 5
د. 1/4

۲۲.

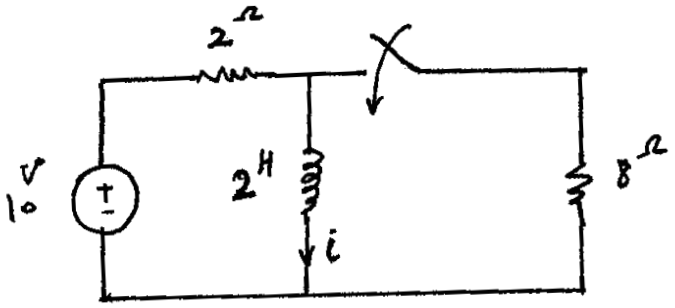

در مدار زیر درست (بلافاصله) پس از بسته شدن کلید، جریان سلف چقدر است؟

الف. $\frac{5}{4}$
ب. 1
ج. 2/5
د. 5

۲۳. در مدار مسئله ۲۲ جریان سلف بعد از گذشت مدت طولانی از بسته شدن کلید چقدر است؟

الف. 1 ب. 0 ج. 5 د. هیچکدام

۲۴.

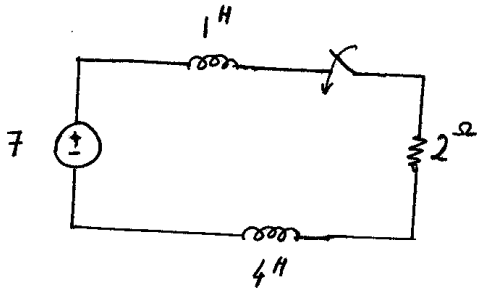

ثابت زمانی مدار زیر کدام است؟

الف. 2/5
ب. 0/4
ج. 3/5
د. 10

۲۵.

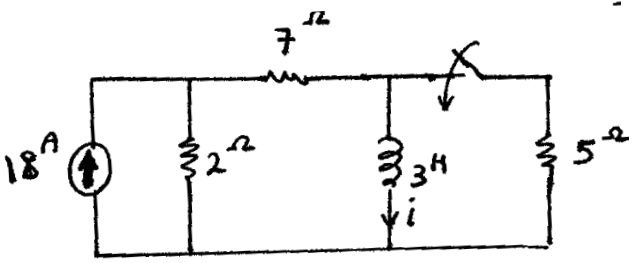

جریان سلف قبل از بسته شدن کلید چقدر است؟

الف. 1/8
ب. 9
ج. 4
د. 18

PNUNA.COM :: خبرگزاری دانشجویان پیام نور

WWW.PNUNA.COM

نام درس: مدارهای الکتریکی۱ ـ مدار الکتریکی
رشته تحصیلی/ کُد درس: نرم‌افزار ۱۱۱۵۰۶۵ ـ نرم‌افزار مدیریت اجرایی ۱۱۱۵۱۸۴
کُد سری سؤال: یک (۱)

تعداد سؤالات: تستی: ۲۵ **تشریحی:** ۵
زمان آزمون (دقیقه): تستی: ۶۰ **تشریحی:** ۶۰

پیام نور
خبرگزاری دانشجویان
PNUNA.COM
PNU News Agency

استفاده از: مجاز است.

سوالات تشریحی

توجه:

از پنج سوال زیر، به چهار مورد به اختیار پاسخ دهید.

۱.

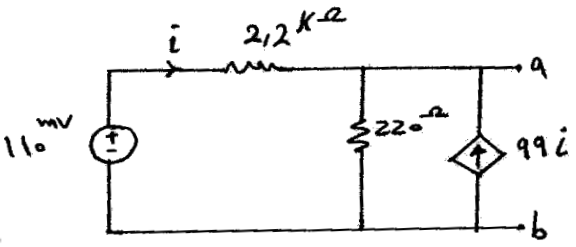

مدار معادل تونن از دو سر a و b را بدست آورید. (۱/۵نمره)

۲.

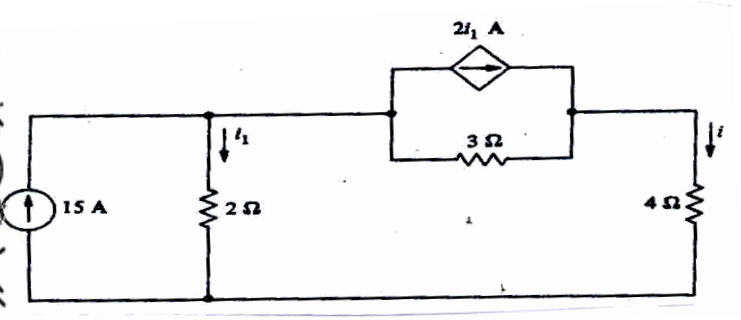

در مدار زیر جریان i را از روش تحلیل گره بدست آورید. (۱/۵نمره)

۳.

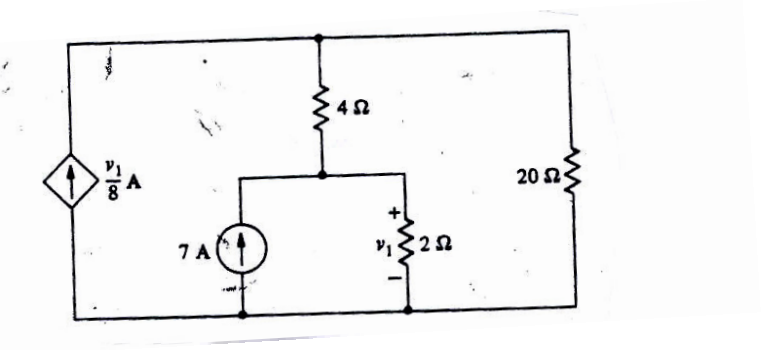

با استفاده از روش تحلیل مش، توان تلف شده در مقاومت 4Ω را بدست آورید. (۱/۵نمره)

٤.

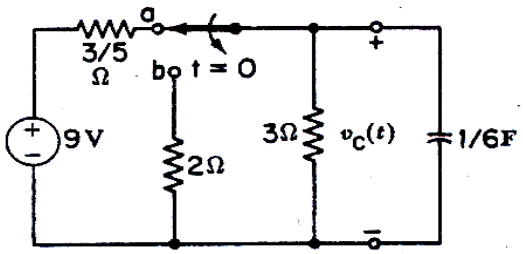

مدار زیر به مدت طولانی کلید در وضعیت a قرار داشته است. در زمان $t=0$ کلید از حالت a به حالت b تغییر می‌کند. ولتاژ خازن $v_c(t)$ را برای $t \geq 0$ بدست آورید. (۱/۵نمره)

PNUNA.COM :: خبرگزاری دانشجویان پیام نور

WWW.PNUNA.COM

پیام‌نور
خبرگزاری دانشجویان
PNUNA.COM
PNU News Agency

۵.

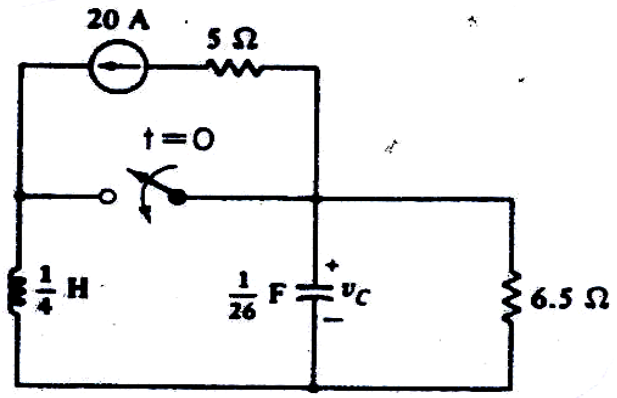

کلید به مدت طولانی باز بوده است و در لحظه $t = 0$ بسته می‌شود. تغییرات ولتاژ $v_C(t)$ برای $t \geq 0$ چگونه است؟(۱/۵نمره)

PNUNA.COM :: خبرگزاری دانشجویان پیام نور

WWW.PNUNA.COM